EasyCube + EasyCube2

Q11

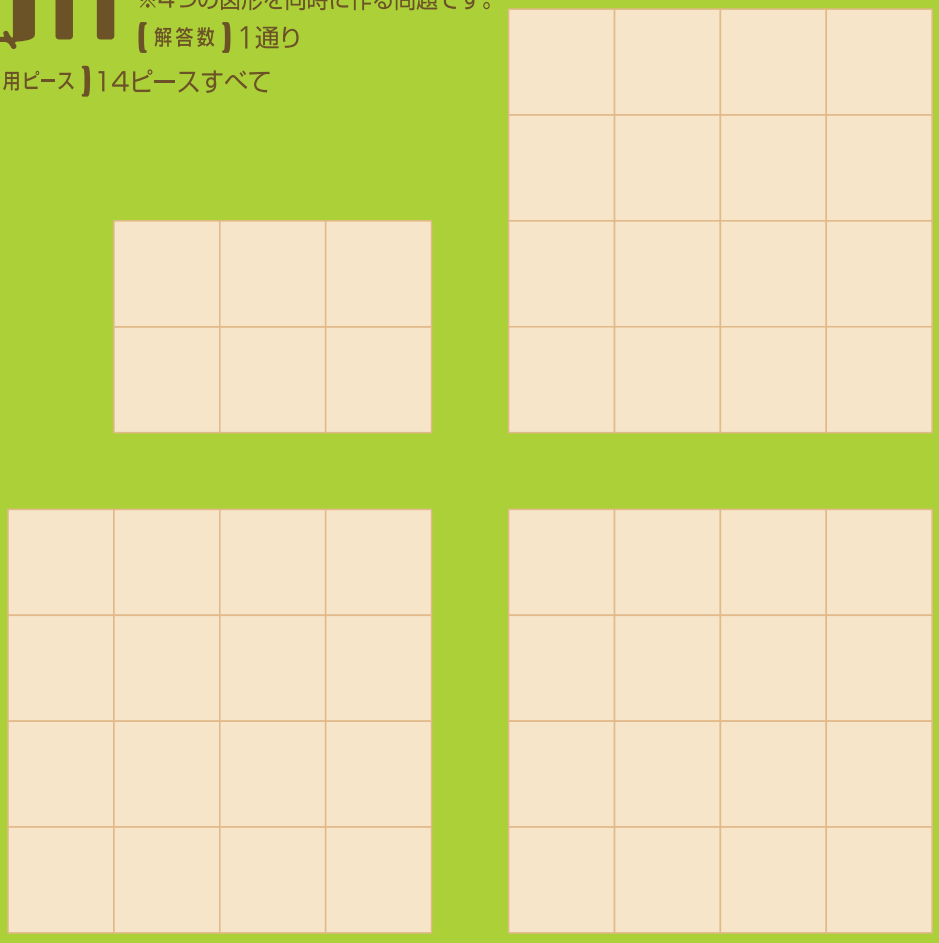

※4つの図形を同時に作る問題です。

【解答数】1通り

【使用ピース】14ピースすべて

EasyCube + EasyCube2

Q12

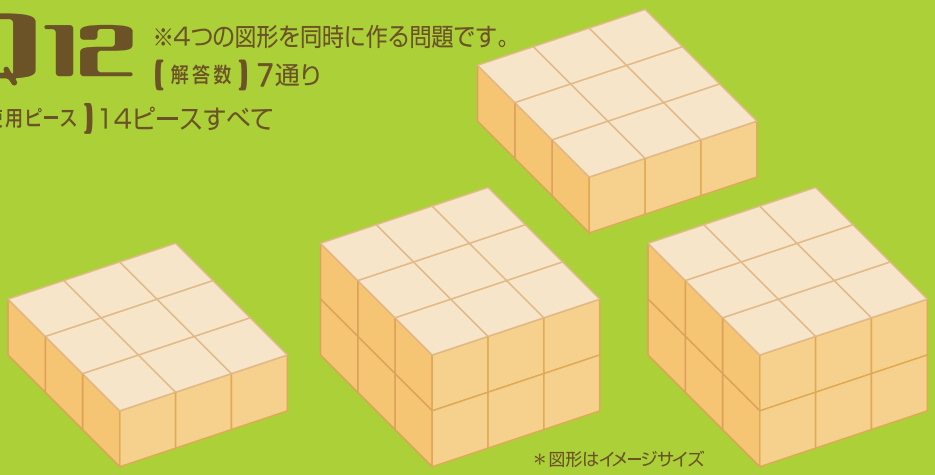

※4つの図形を同時に作る問題です。

【解答数】7通り

【使用ピース】14ピースすべて

＊図形はイメージサイズ